Name: Datum:

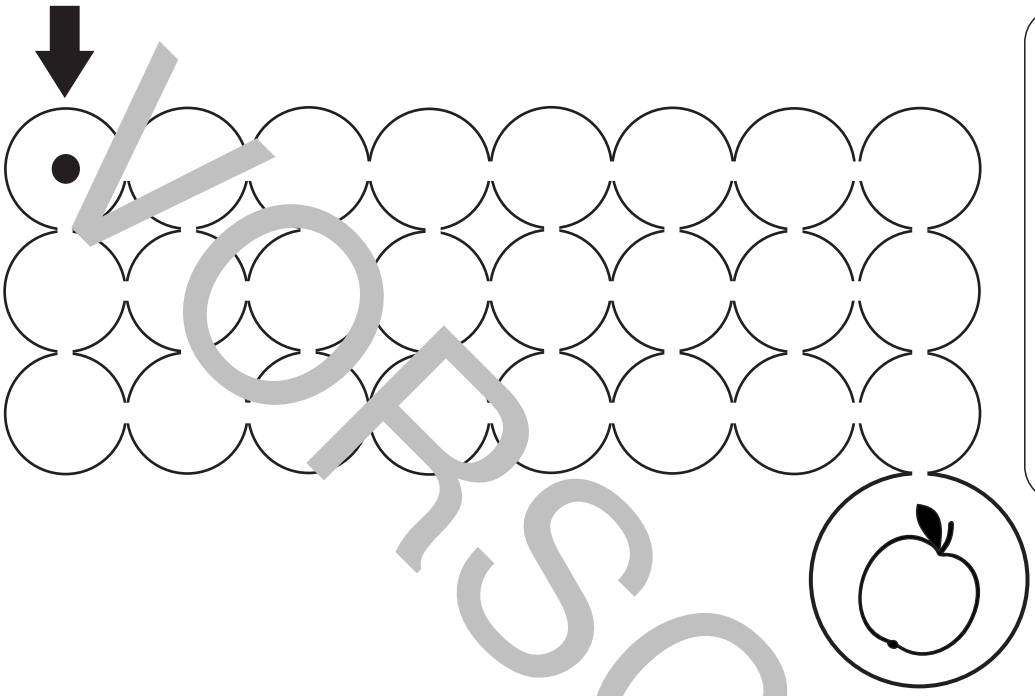

Wie kommst du zum Apfel?
Gehe den Weg, wie es in der rechten Spalte angegeben ist.
Starte beim Punkt.

Weg:

1 ↓ ☐

7 → ☐

1 ↓ ☐

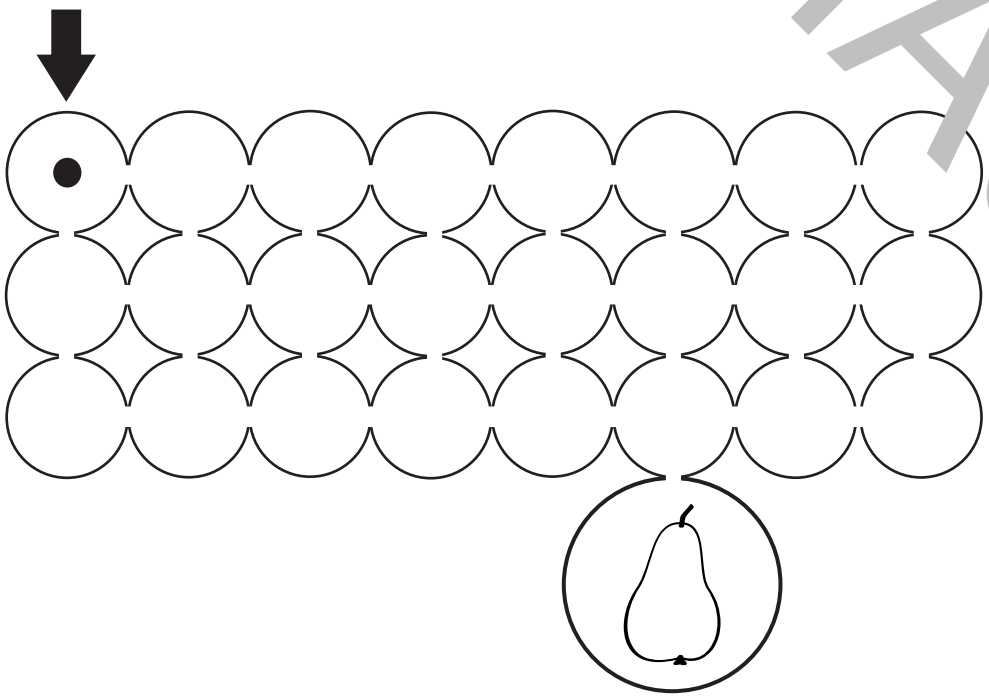

Wie kommst du zur Birne?
Gehe den Weg, wie es in der rechten Spalte angegeben ist.
Starte beim Punkt.

Weg:

1 ↓ ☐

2 → ☐

1 ↓ ☐

3 → ☐

VORSCHAU

© Geraldine Kalberla

Name: Datum:

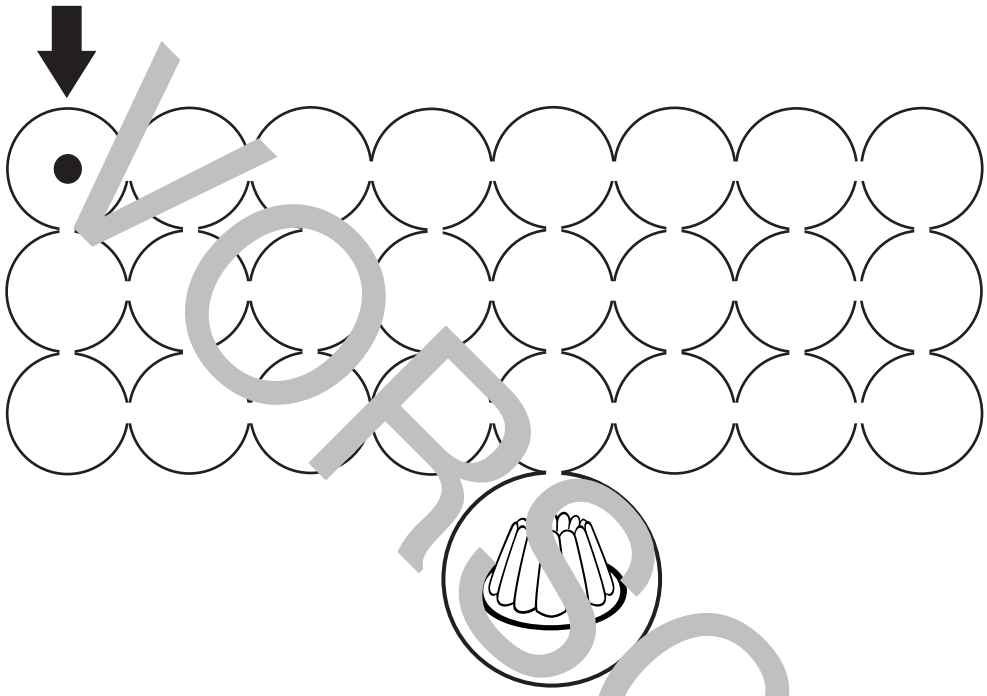

Wie kommst du zum Kuchen?
Gehe den Weg, wie es in der rechten Spalte angegeben ist.
Starte beim Punkt.

Weg:

3→ ☐

2↓ ☐

1→ ☐

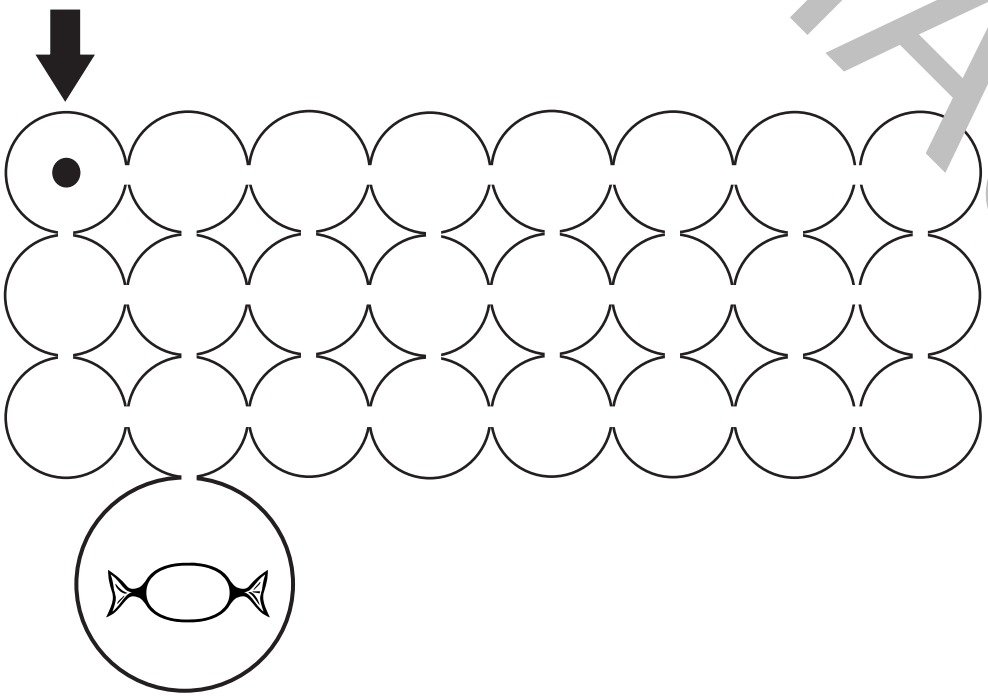

Wie kommst du zum Bonbon?
Gehe den Weg, wie es in der rechten Spalte angegeben ist.
Starte beim Punkt.

Weg:

5→ ☐

1↓ ☐

4← ☐

1↓ ☐

VORSCHAU

© Geraldine Kalberla

Name: Datum:

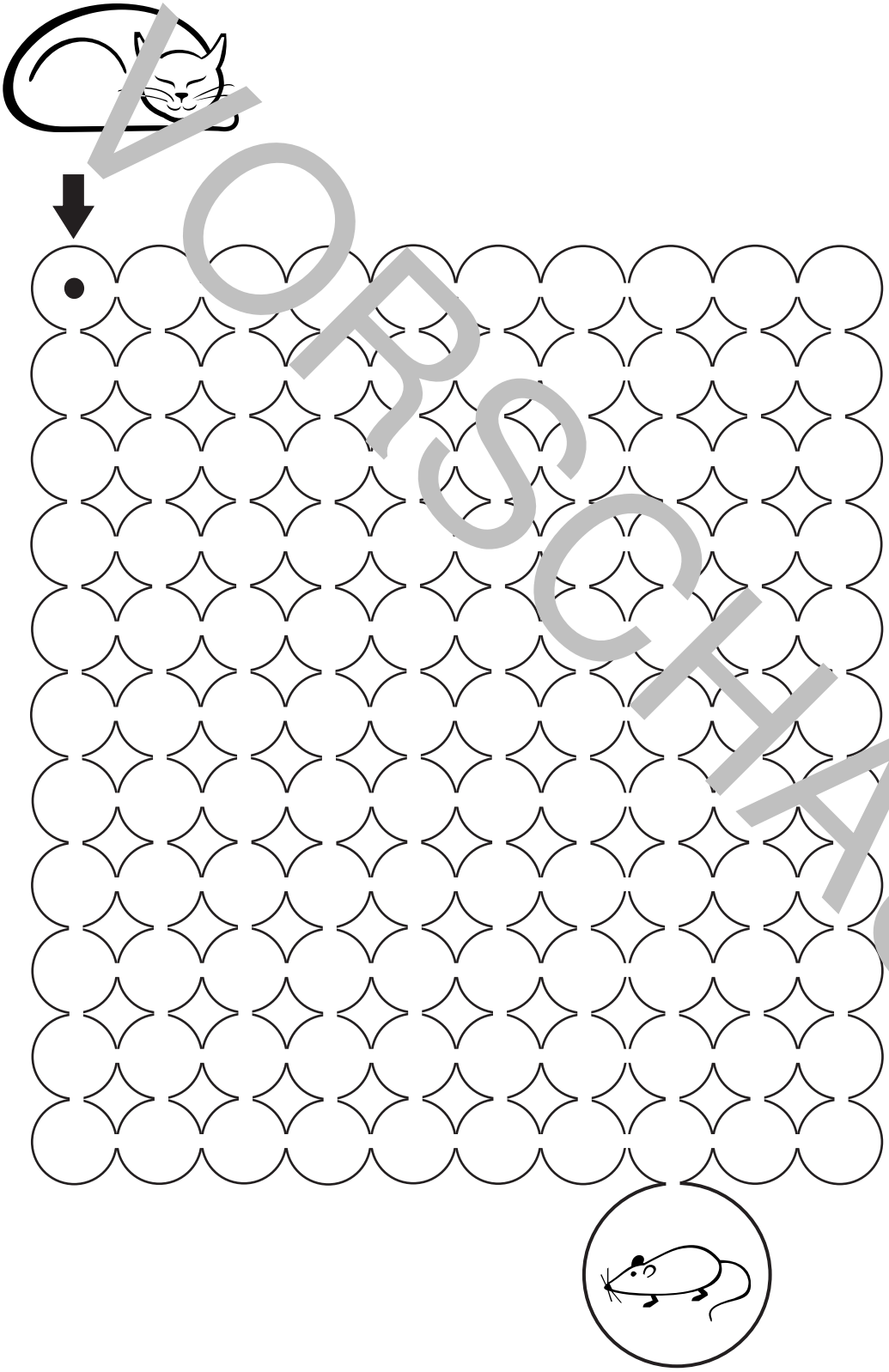

Wie kommt die Katze zur Maus?
Gehe den Weg, wie es in der rechten Spalte angegeben ist.
Starte beim Punkt.

Weg: ✓

3→ ☐
2↓ ☐
4→ ☐
2↓ ☐
3← ☐
4↓ ☐
3→ ☐
2↓ ☐

VORSCHAU

© Geraldine Kalberla

Name: Datum:

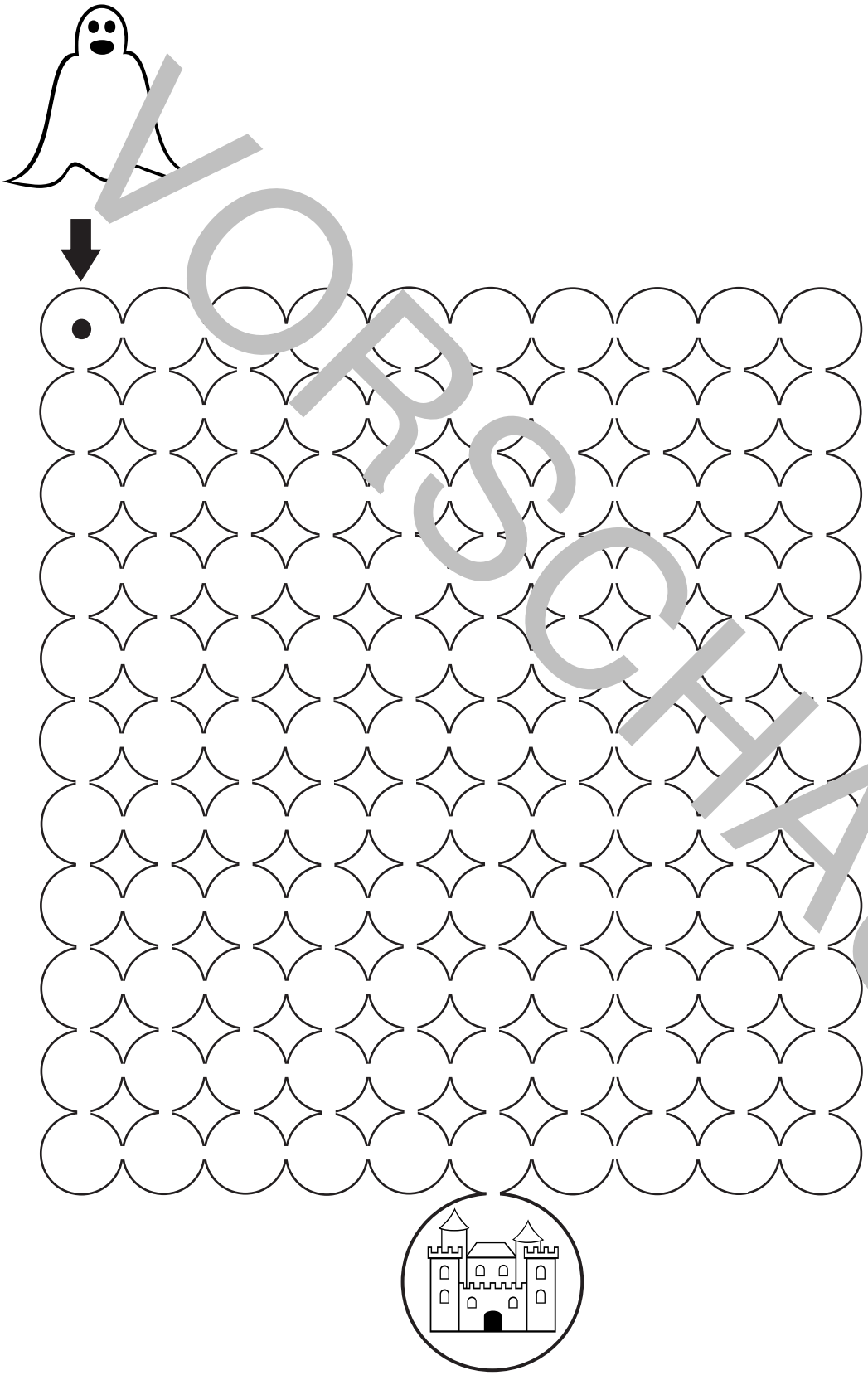

Wie kommt das Gespenst zum Schloss?
Gehe den Weg, wie es in der rechten Spalte angegeben ist.
Starte beim Punkt.

Weg: ✓

6↓ ☐
3→ ☐
4↑ ☐
3→ ☐
6↓ ☐
3→ ☐
2↓ ☐
4← ☐

VORSCHAU

© Geraldine Kalberla

Name: Datum:

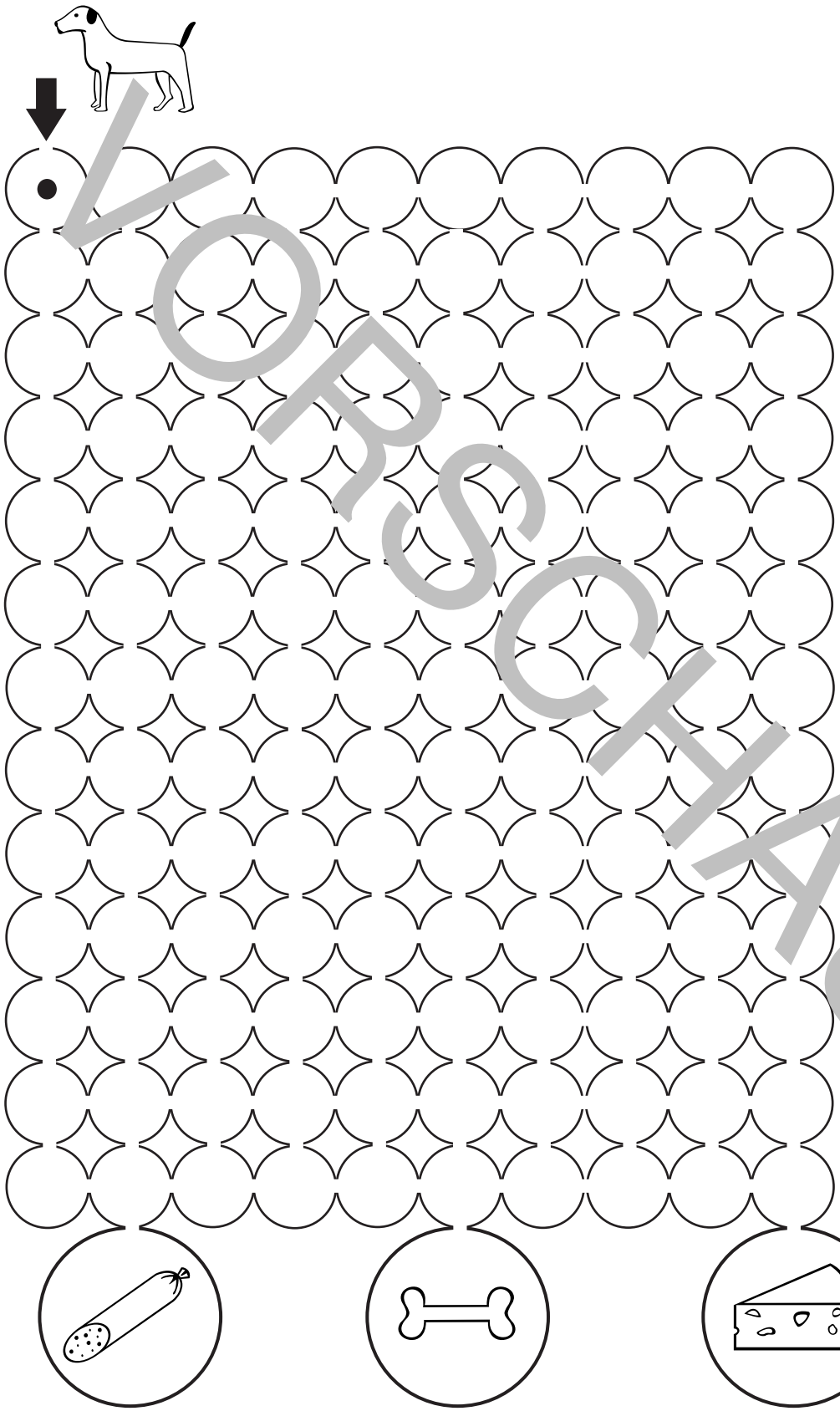

Was möchte der Hund fressen?
Er läuft den Weg, wie es in der rechten Spalte angegeben ist.
Starte beim Punkt.

Weg:

5→ ☐
4↓ ☐
3→ ☐
2↓ ☐
6← ☐
2↓ ☐
4→ ☐
3↓ ☐
1← ☐
1↓ ☐

Lösung:

VORSCHAU

© Geraldine Kalberla

Name: Datum:

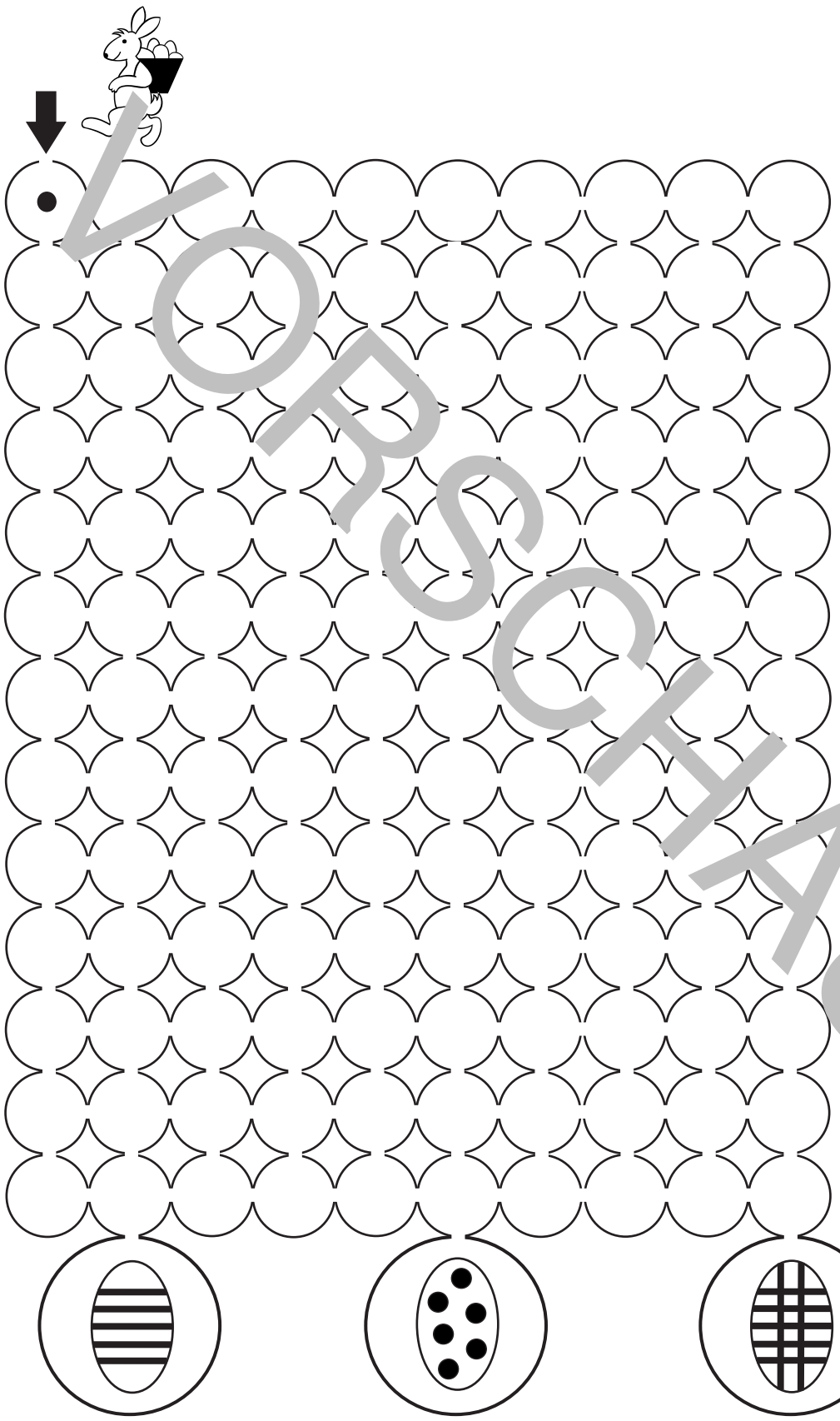

Welches Ei hat der Osterhase verloren?
Gehe den Weg, wie es in der rechten Spalte angegeben ist.
Starte beim Punkt.

Weg:

- 4 ↓ ☐
- 3 → ☐
- 3 ↑ ☐
- 3 → ☐
- 2 ↓ ☐
- 2 → ☐
- 4 ↓ ☐
- 4 ← ☐
- 5 ↓ ☐
- 1 → ☐

Lösung:

VORSCHAU

© Geraldine Kalberla